Aufgabe 1

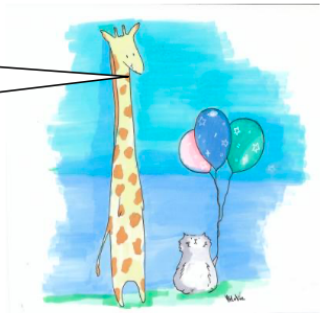

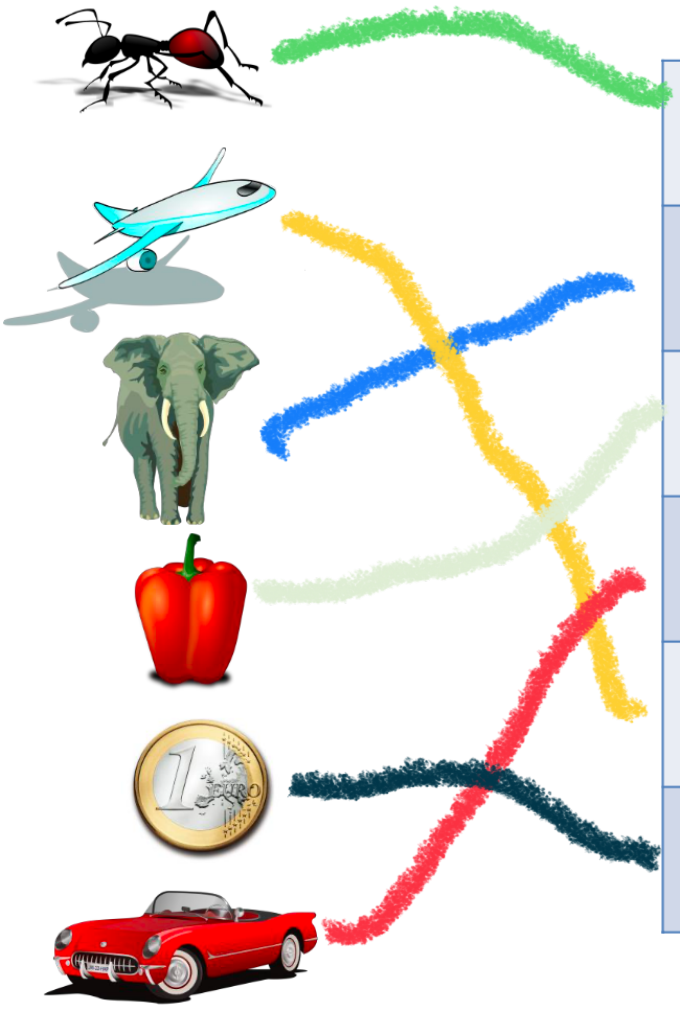

Arbeitsauftrag:
Ordne den Bildern die passende Gewichtsangabe zu, indem du sie verbindest.

2 g
4 – 7 t
150 g
1000 kg
270 t
7,5 g