7 Rechtecke zeichnen

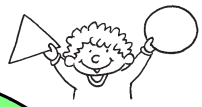

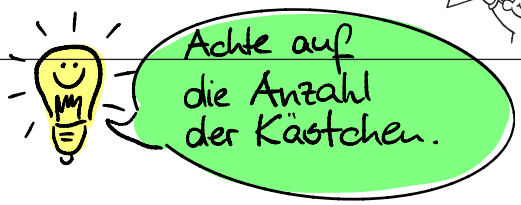

1

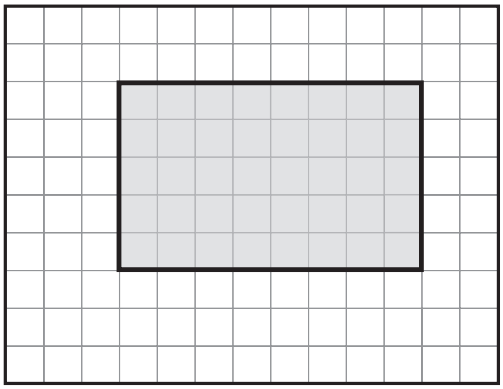

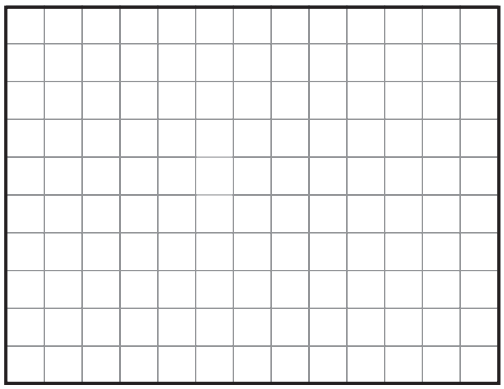

Zeichne das Rechteck genau nach.

2

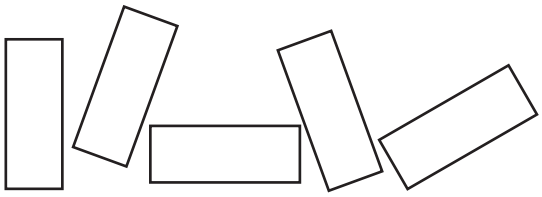

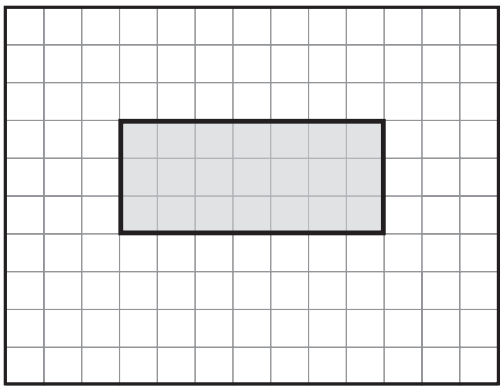

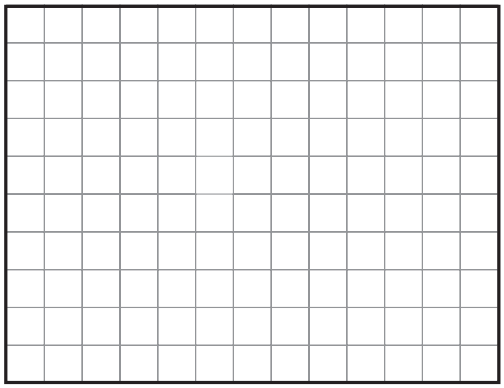

Zeichne ein gleich großes Rechteck in einer anderen Lage.

3

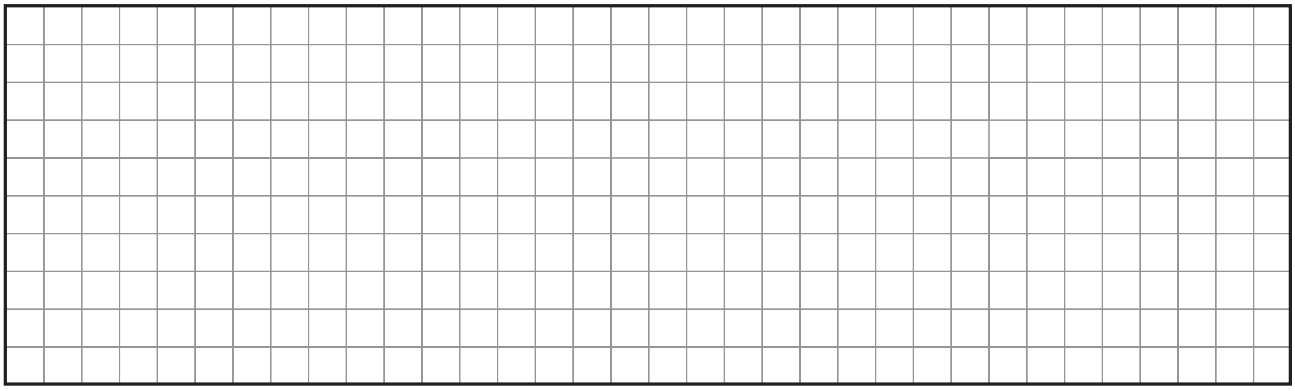

Zeichne 2 gleich große Rechtecke in unterschiedlicher Lage.

Maße: a = 4 cm, b = 1 cm

© Persen Verlag