Aufgabe 1

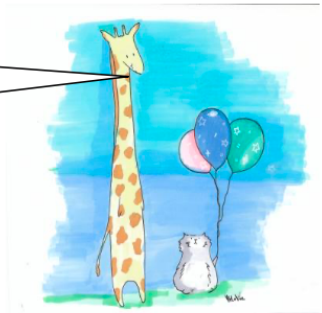

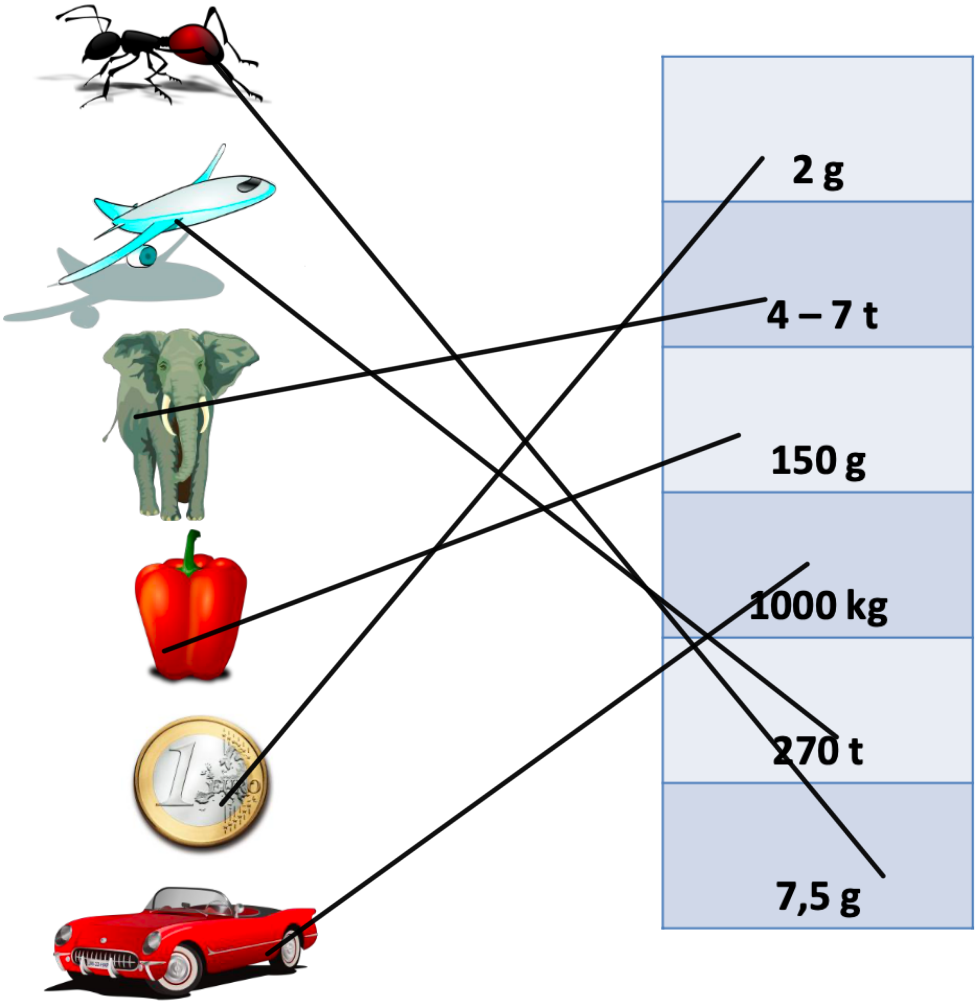

Arbeitsauftrag:
Ordne den Bildern die passende Gewichtsangabe zu, indem du sie verbindest.